The University of the State of New York

REGENTS HIGH SCHOOL EXAMINATION

T

物理環境
地球科學
v202

答題本

學生 . . . . . .

教師 . . . . . .

學校 . . . . . 年級 . . . . . .

請在本答題本中填寫 B–2 部分和 C 部分的答案。

B–2 部分

51 _____ **世**

52 _____

53 _____

54

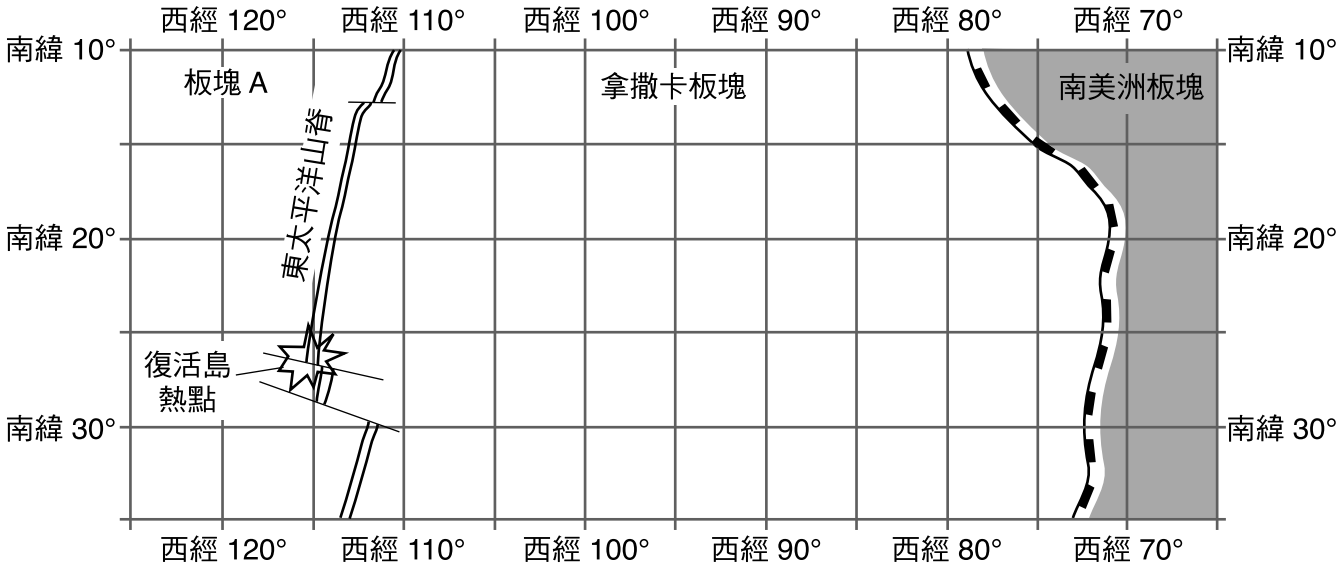

太平洋東南部

55 _____ **板塊**

56 _____

_____

57 _____ **焦耳/克**

58 *B*: _____ 和 *C*: _____

59 _____

60 _____ **英吋汞柱**

61

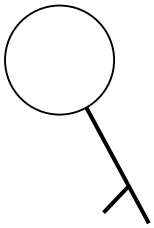

62 _____

63-64

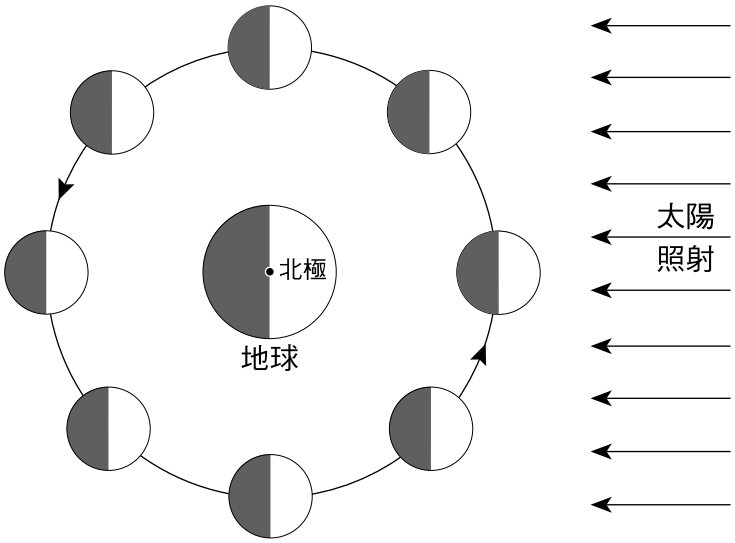

（未按比例繪製）

65 2019 年 2 月_____

C 部分

66

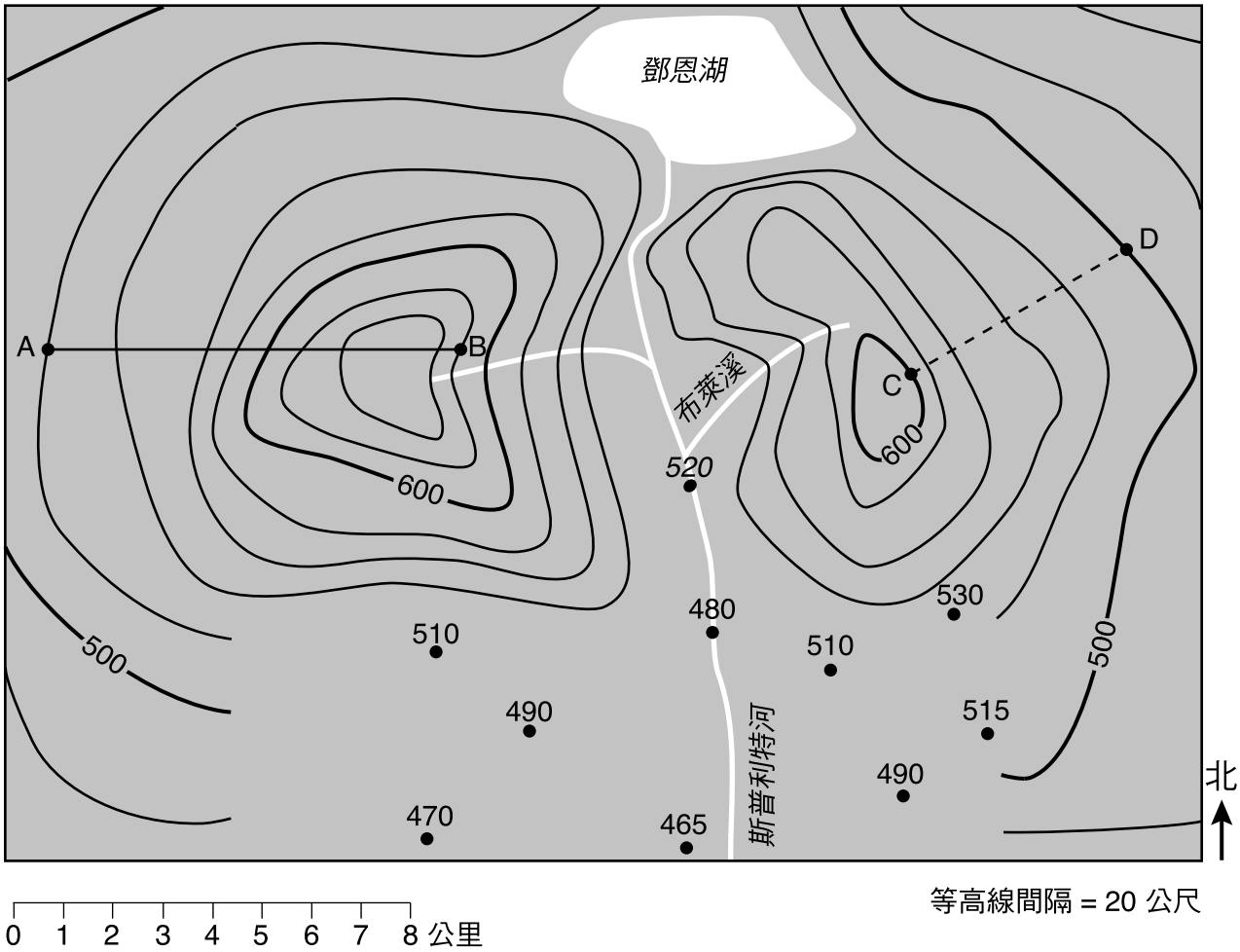
鄧恩湖
A
B
C
D
布萊溪
斯普利特河
600
600
500
500
520
510
490
470
480
465
510
530
515
490
北
0 1 2 3 4 5 6 7 8 公里
等高線間隔 = 20 公尺

67

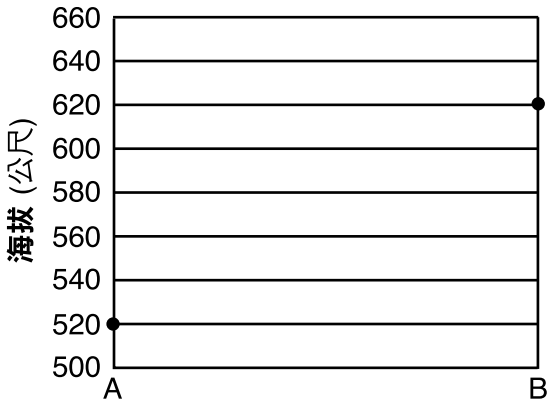
海拔 (公尺)
660
640
620
600
580
560
540
520
500
A
B

68 _____ **公尺/公里**

69 _____

_____

70 _____

71 壓力變化：_____

溫度變化：_____

72 _____

_____

73 _____

74 _____

75 _____ 和 _____

76 _____

77 _____

78 _____

_____

79 _____

_____

80 卡爾加里的降水類型：_____

蒙特雷的降水類型：_____

81 _____

82 _____

_____

83

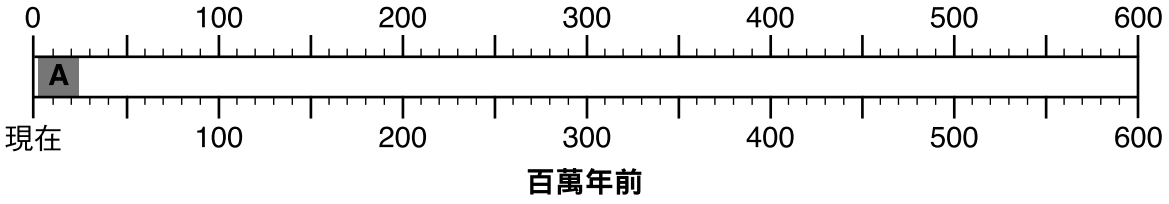

84 _____

85 最年輕：_____

_____

_____

最古老：_____

P.S./EARTH SCIENCE TRADITIONAL CHINESE EDITION

採用再生紙印製

P.S./EARTH SCIENCE TRADITIONAL CHINESE EDITION