The University of the State of New York

REGENTS HIGH SCHOOL EXAMINATION

ENTORNO FÍSICO
CIENCIAS DE LA TIERRA

Viernes, 24 de enero de 2020 — 9:15 a.m. a 12:15 p.m., solamente

FOLLETO DE RESPUESTAS

Estudiante . . . . . .

Maestro . . . . . .

Escuela . . . . . Grado . . . . . .

Escriba sus respuestas para la Parte B–2 y la Parte C en este folleto.

Parte B–2

51

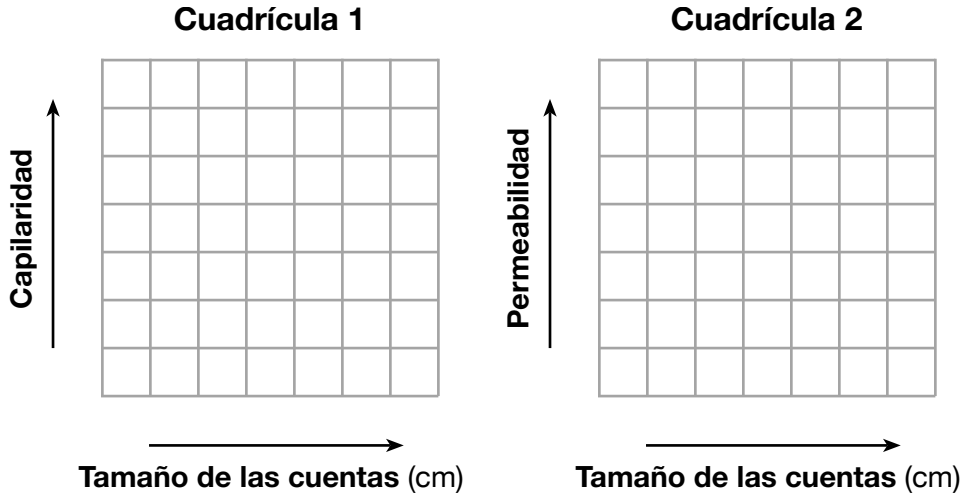

52 _____

_____

53

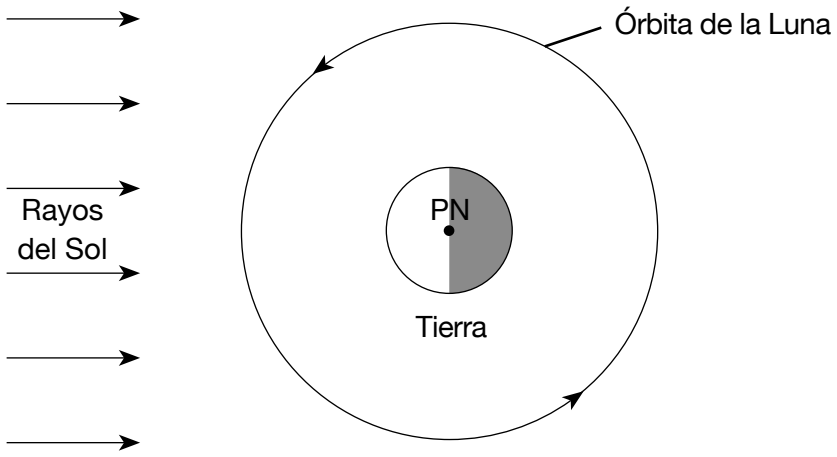

(No está dibujado a escala)

54

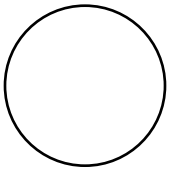

55

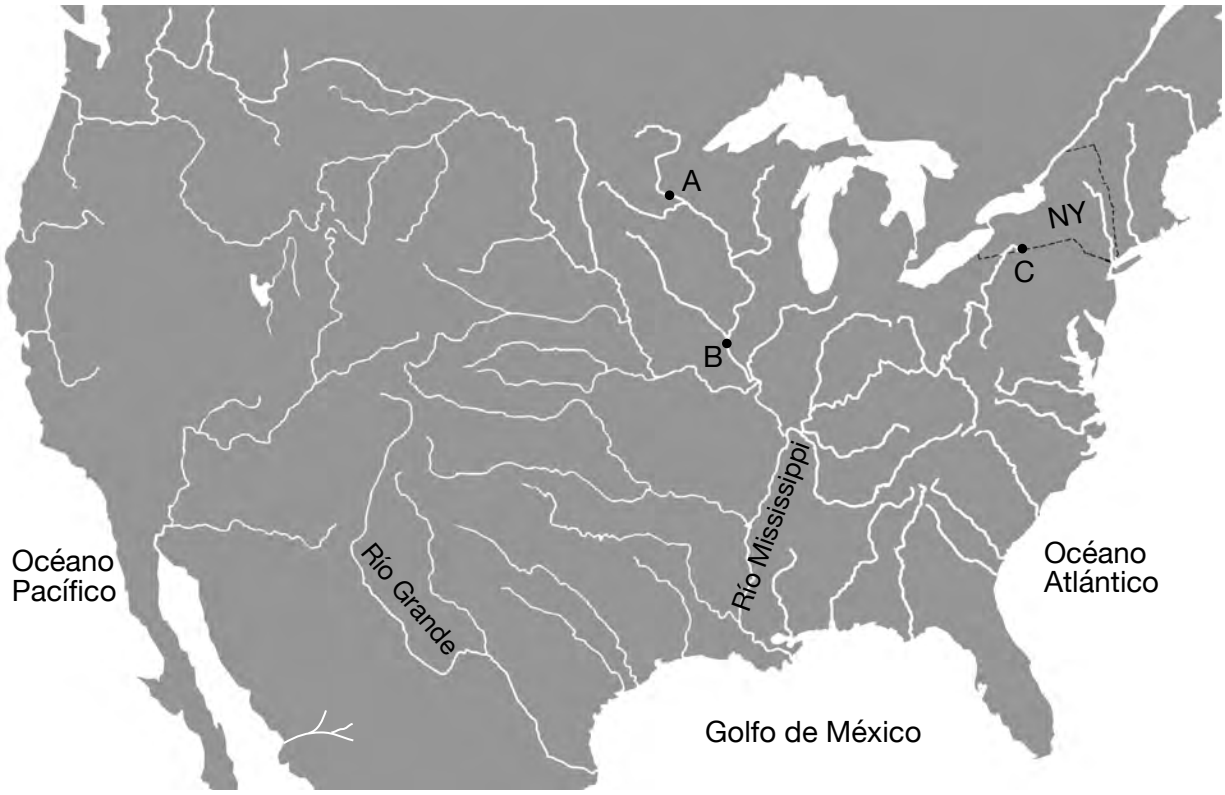

56 Cambio en la forma: _____

Cambio en el tamaño: _____

57 _____

58 Símbolo químico: _____

Impacto medioambiental: _____

_____

59 _____ y _____

60 _____ **t/a**

61 _____ y _____

62 **Período** _____

63 _____

64 _____

65 _____

Parte C

66 _____

67

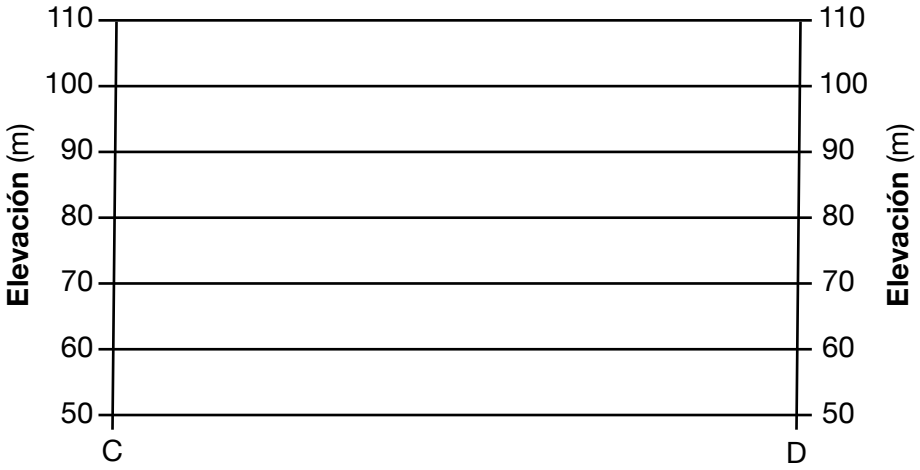

68 _____ **m**

69 _____

70 _____ **h**

71 _____

_____

72

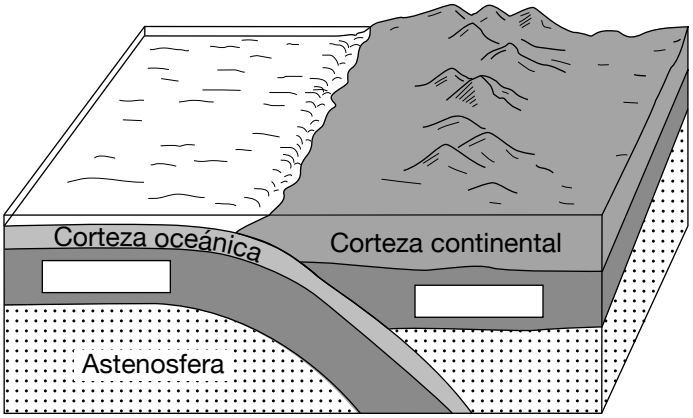

(No está dibujado a escala)

73 Placa _____

74 _____ **min** _____ **s**

75 _____

_____

76

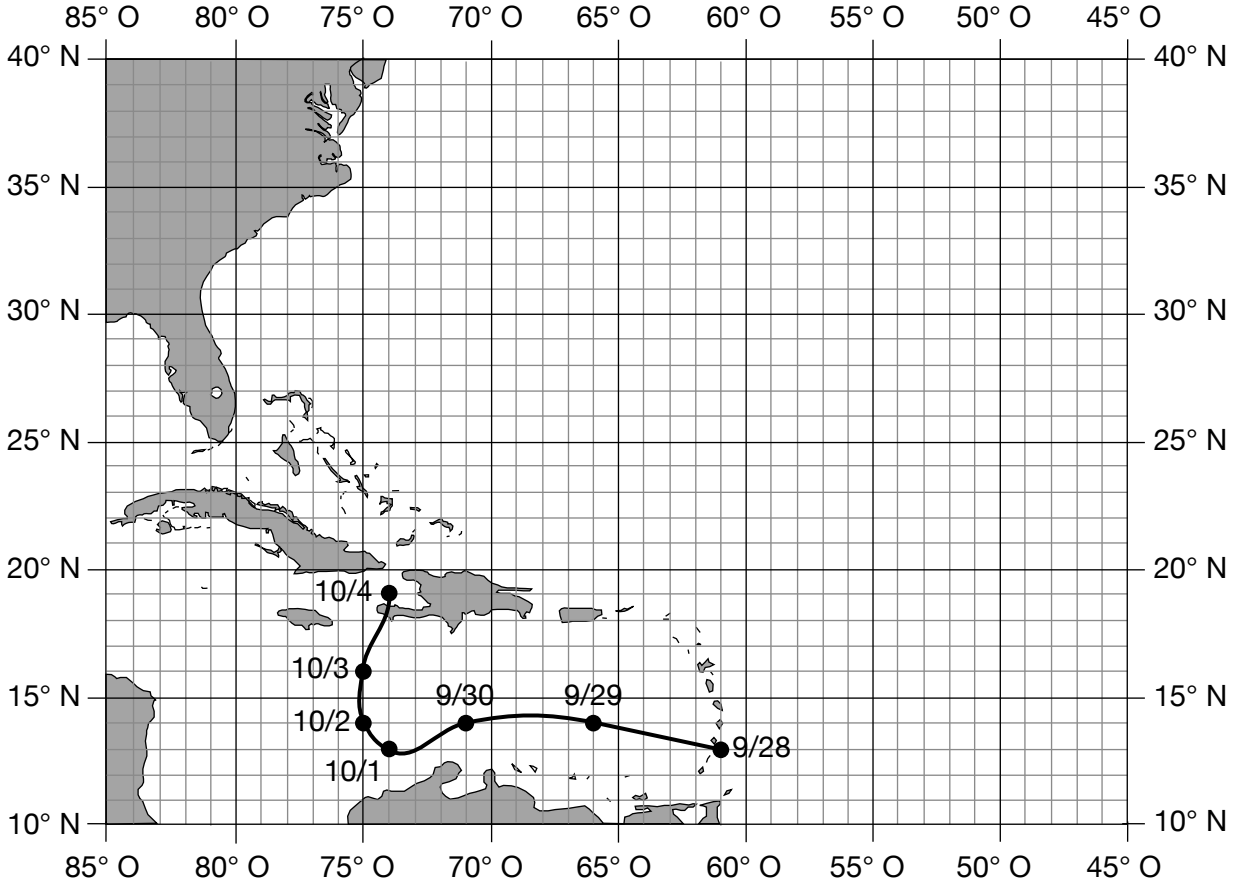

Mapa de recorrido del huracán
Huracán Matthew, otoño de 2016

77 Desde el _____ hasta el _____

78 Velocidad del viento: _____ **mph**

Clasificación de huracán: _____

79 _____ y _____

80 _____

81 _____

82 _____

_____

83

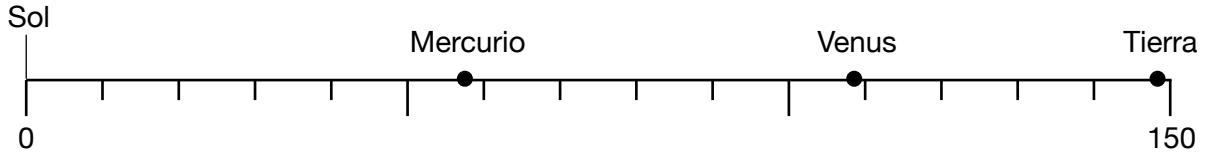

(Distancias dibujadas a escala en millones de kilómetros)

84 _____ y _____

85 _____

P.S./EARTH SCIENCE SPANISH EDITION

Impreso en papel reciclado

P.S./EARTH SCIENCE SPANISH EDITION