The University of the State of New York

REGENTS HIGH SCHOOL EXAMINATION

S

物理环境
地球科学

v202

答题本

学生 . . . . . .

教师 . . . . . .

学校 . . . . . 年级 . . . . . .

请在本答题本中填写 B–2 部分和 C 部分的答案。

B–2 部分

51 _____ **世**

52 _____

53 _____

54

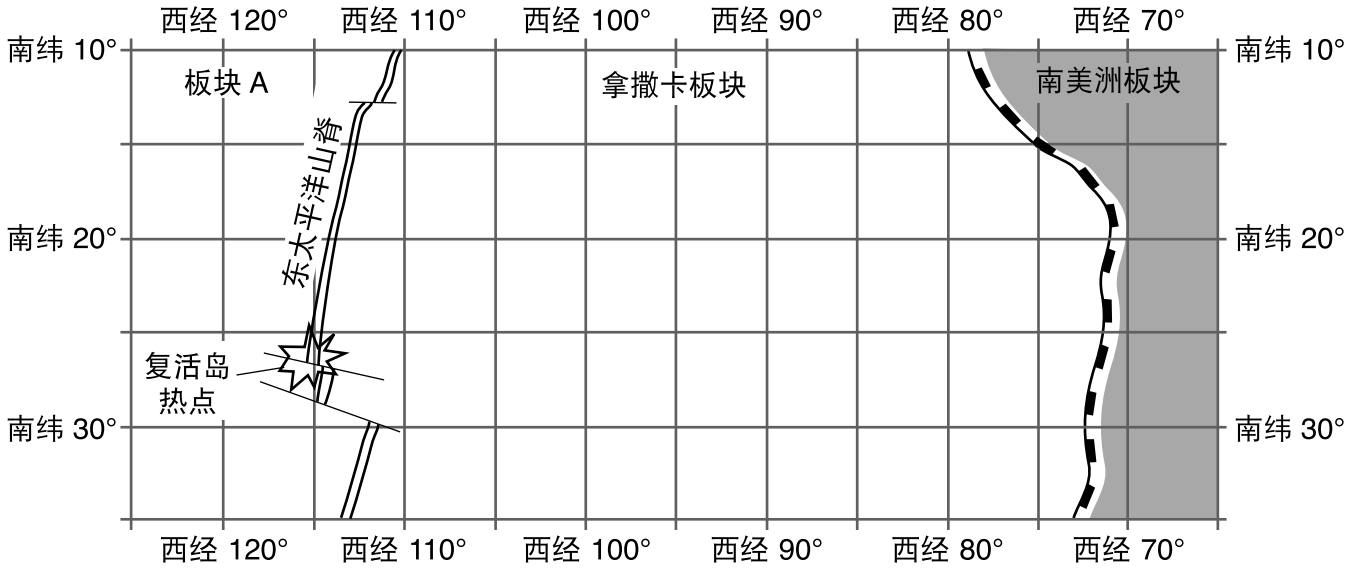

太平洋东南部

55 _____ **板块**

56 _____

_____

57 _____ **焦耳/克**

58 B: _____ 和 C: _____

59 _____

60 _____ **英寸汞柱**

61

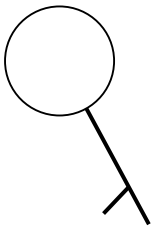

62 _____

63-64

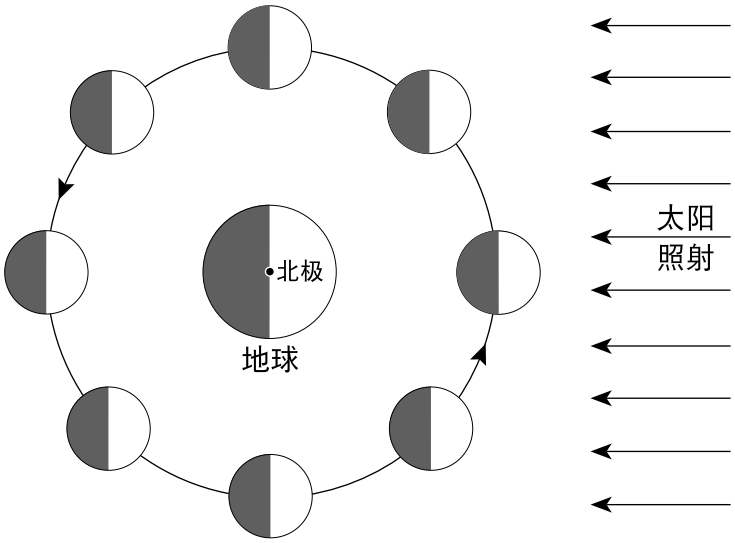

（未按比例绘制）

65 2019 年 2 月 _____

C 部分

66

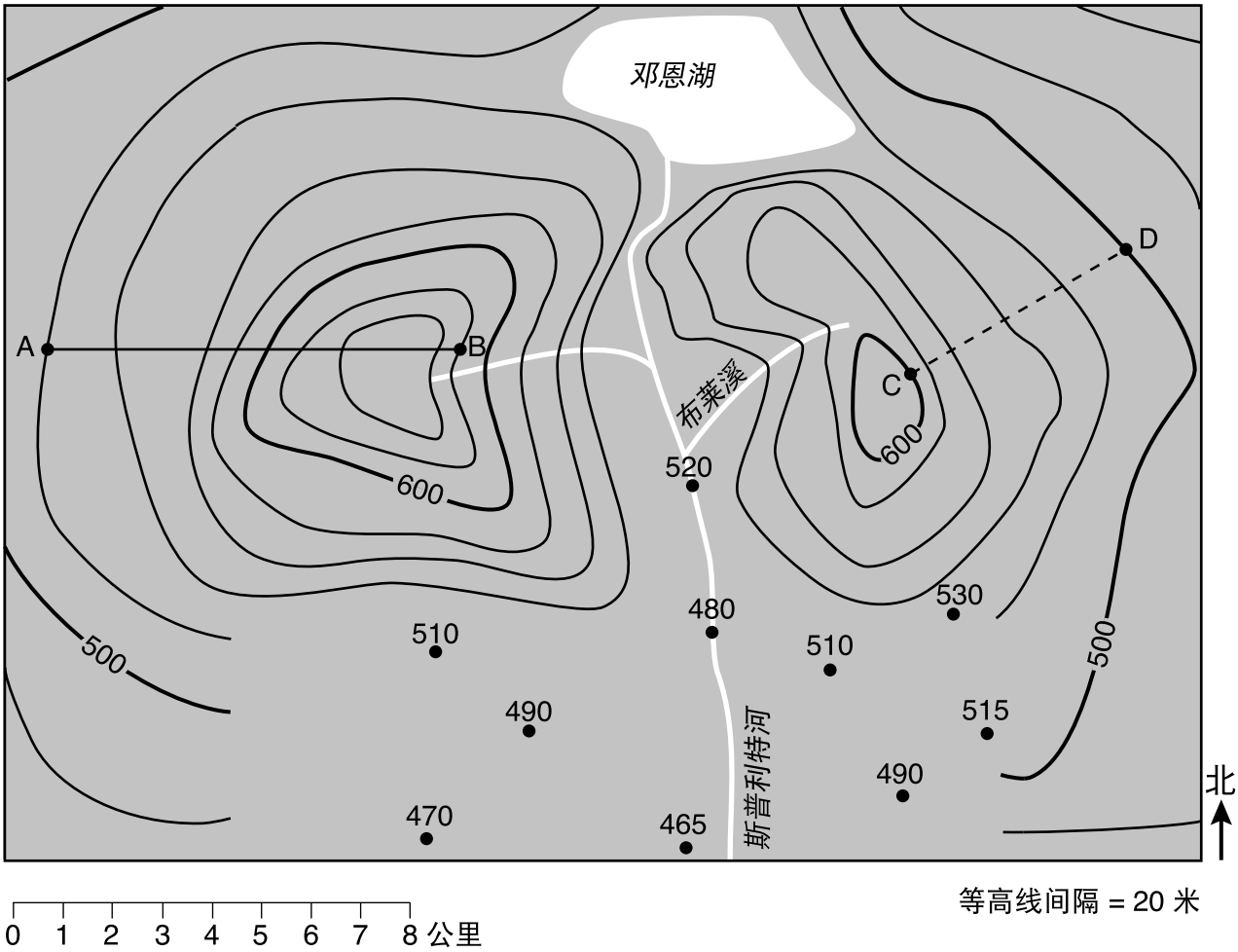
邓恩湖
A
B
C
D
布莱溪
斯普利特河
600
600
500
500
520
510
480
530
510
490
515
490
470
465
北
0 1 2 3 4 5 6 7 8 公里
等高线间隔 = 20 米

67

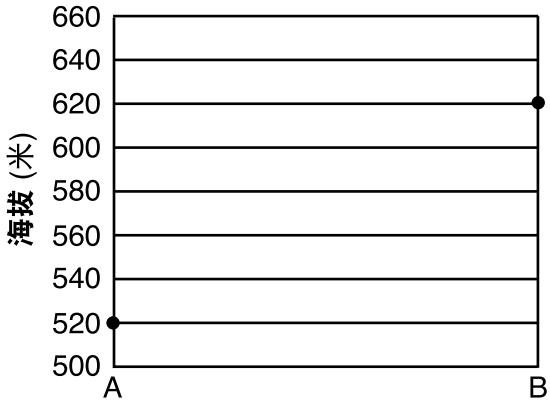
海拔 (米)
660
640
620
600
580
560
540
520
500
A
B

68 _____ **米/公里**

69 _____

_____

70 _____

71 压力变化: _____

温度变化: _____

72 _____

_____

73 _____

74 _____

75 _____ 和 _____

76 _____

77 _____

78 _____

_____

79 _____

_____

80 卡尔加里的降雨类型: _____

蒙特雷的降雨类型: _____

81 _____

82 _____

_____

83

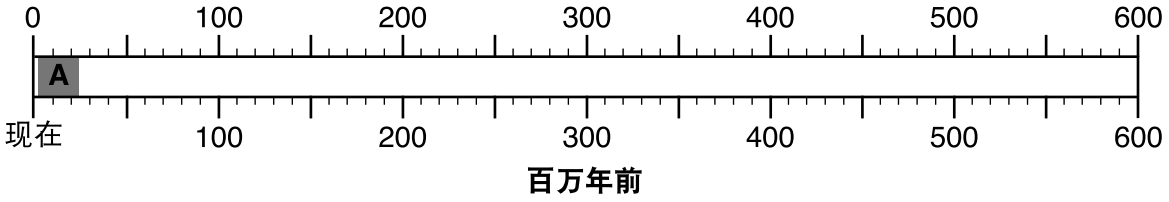

84 _____

85 最年轻: _____

_____

_____

最古老: _____

P.S./EARTH SCIENCE SIMPLIFIED CHINESE EDITION

P.S./EARTH SCIENCE SIMPLIFIED CHINESE EDITION

采用再生纸印制